Je
vais
t'apprendre aujourd'hui
comment **soustraire**
un nombre décimal
d'un nombre entier.

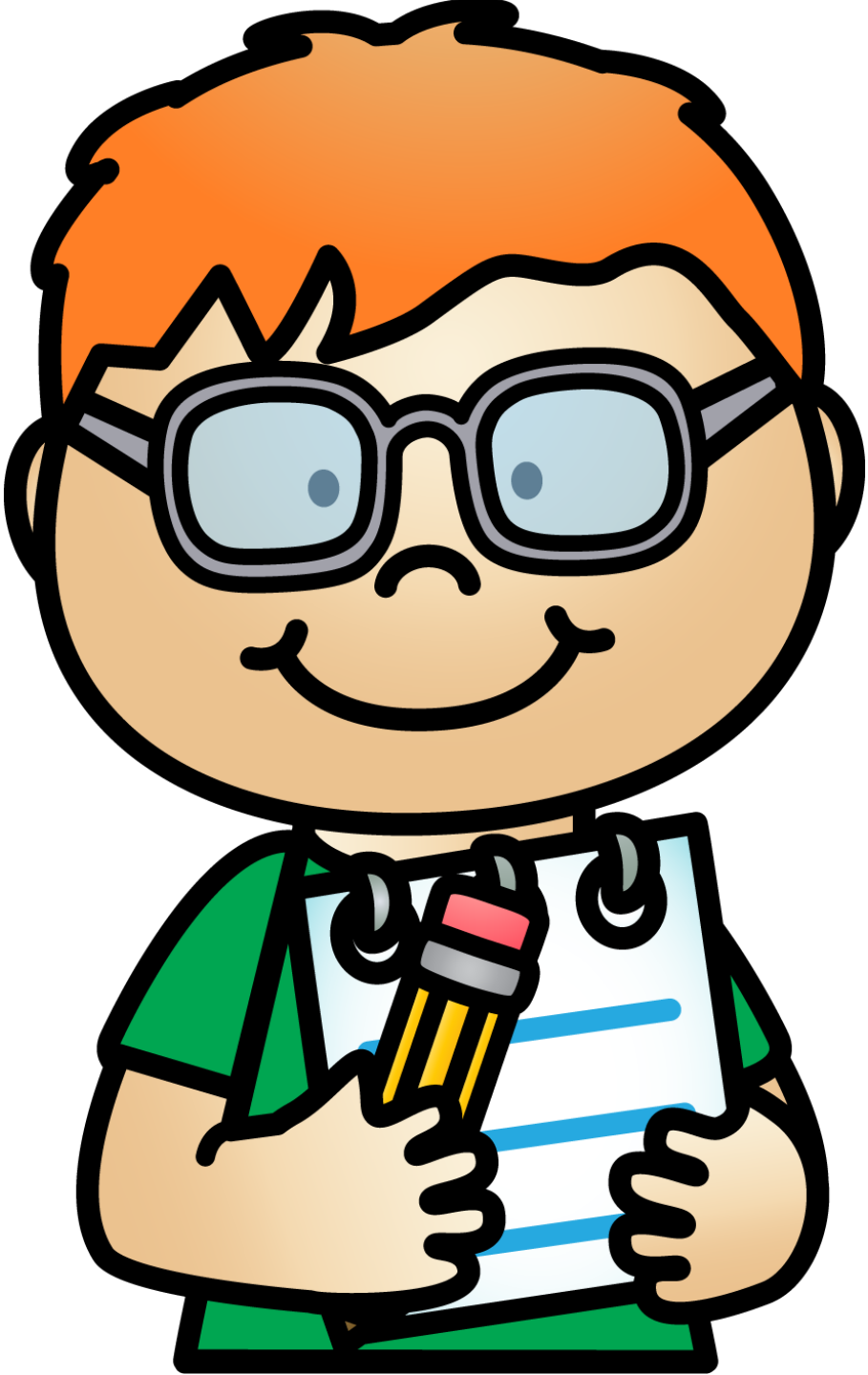

179 – 46,05

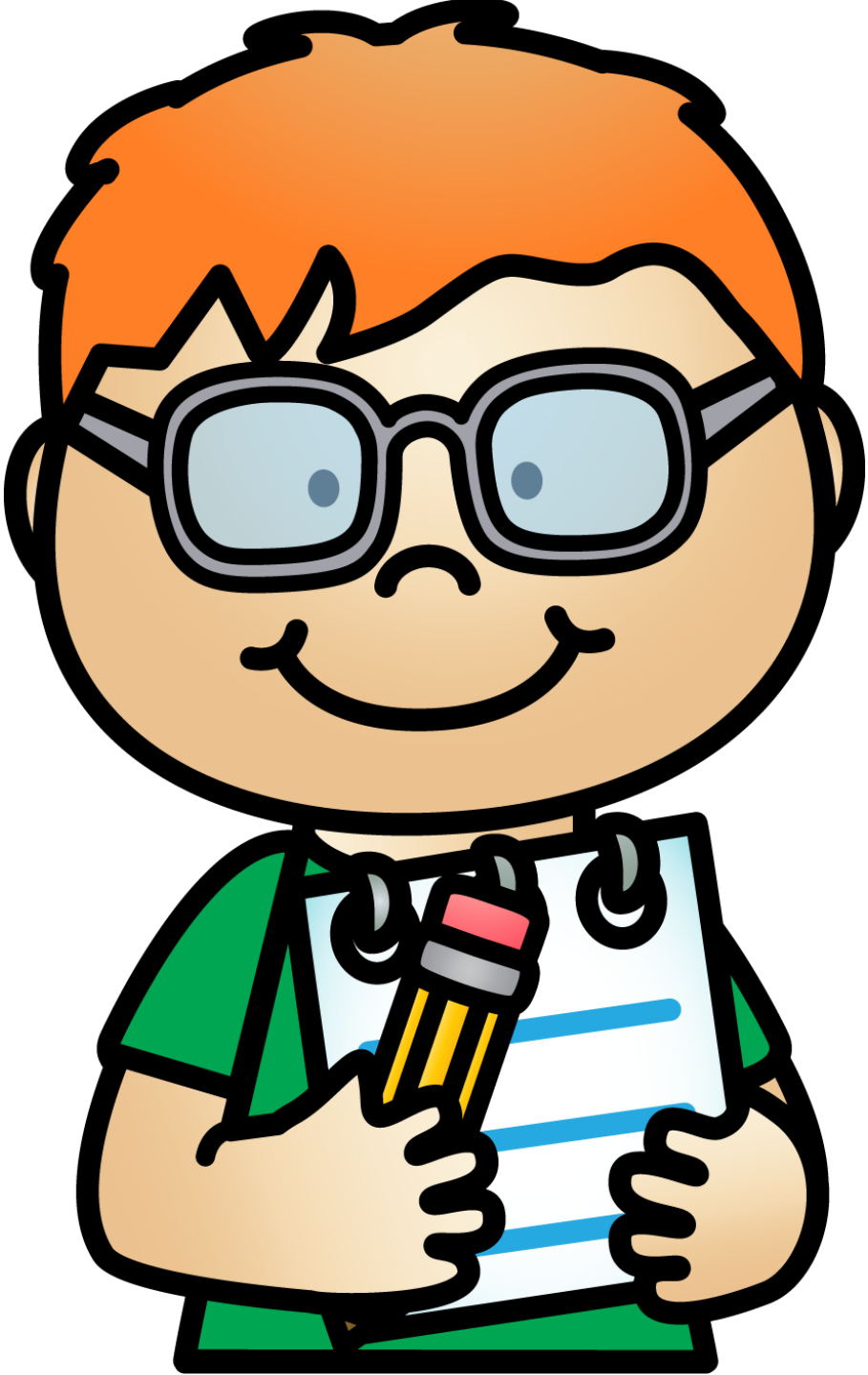

Pour
réussir
à poser mon opération
correctement,
je commence par **repérer**
le chiffre des unités
dans **chaque terme**
de la soustraction.

$$179 - 46{,}05$$

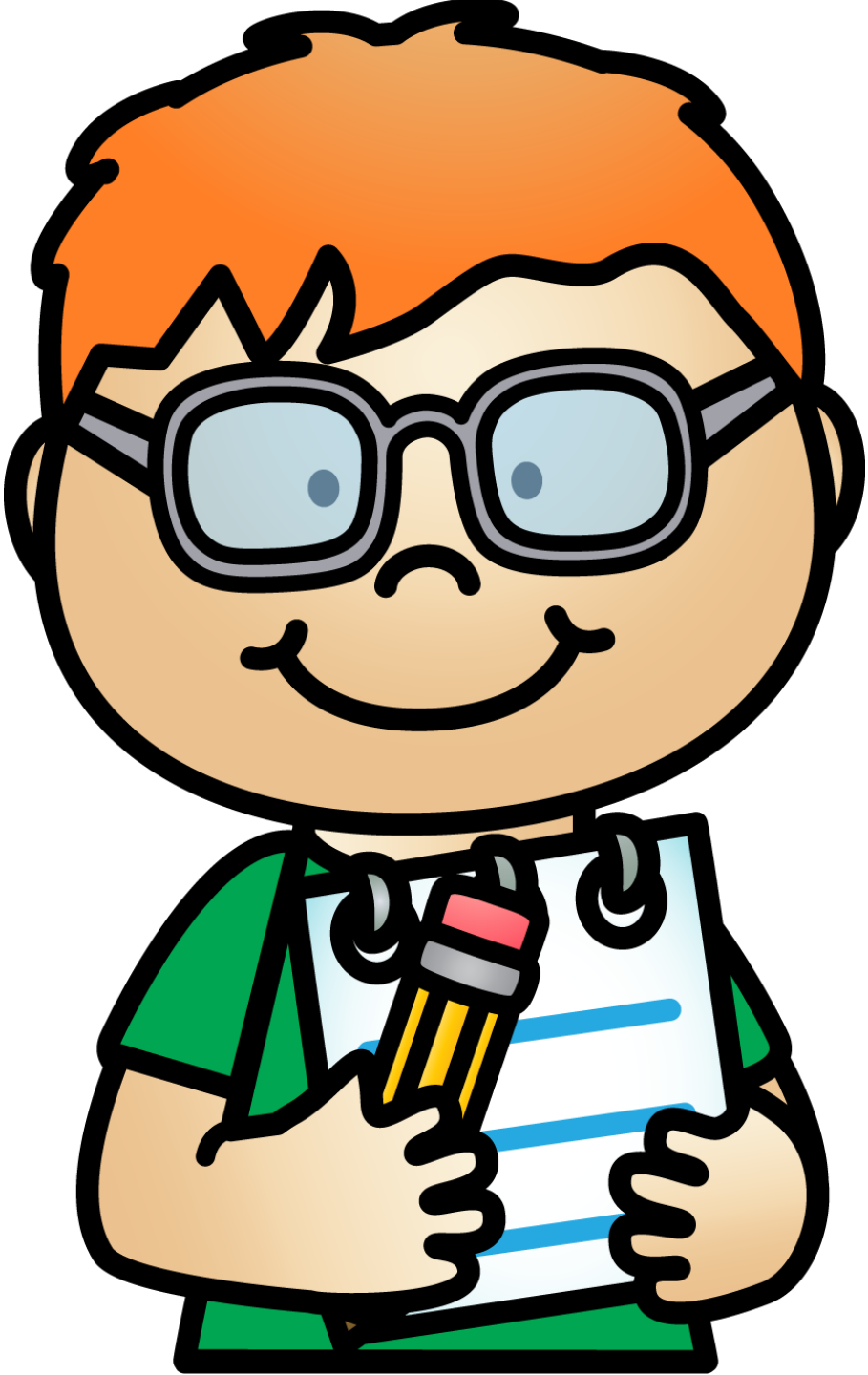

Je
me sers
alors des chiffres
des unités que j'ai repérés
pour **aligner correctement**
les chiffres les uns sous les autres :
les **unités avec les unités**,
les **dizaines avec les dizaines**...

179 – 46,05

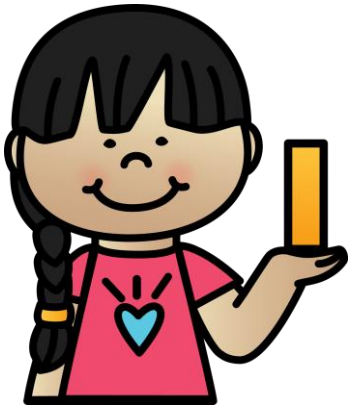

	centaines	dizaines	unités	dixièmes	centièmes	millièmes
	1	7	9			
−		4	6	0	5	

http://laclasseleve.fr/

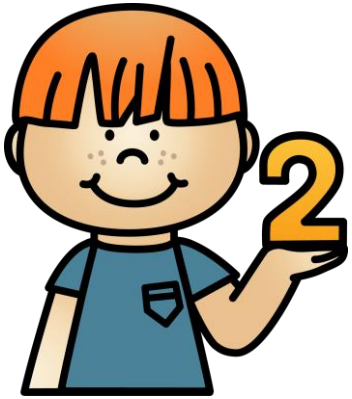

	centaines	dizaines	unités	dixièmes	centièmes	millièmes
	1	7	9	0	0	
−		4	6	0	5	

http://laclasseleve.fr/

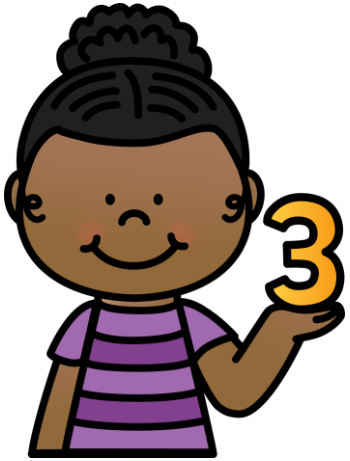

	centaines	dizaines	unités	dixièmes	centièmes	millièmes
	1	7	9	0	0	
					1	
−		4	6	~~1~~0	5	

http://laclasseleve.fr/

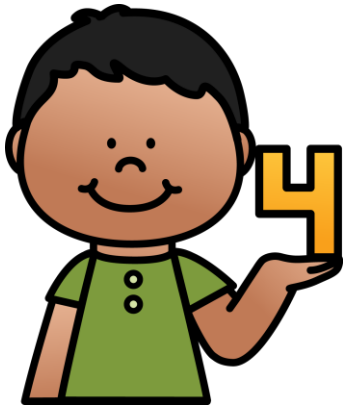

	centaines	dizaines	unités	dixièmes	centièmes	millièmes
	1	7	9	0	0	
					1	
−		4	6	~~1~~0	5	
					5	

http://laclasseleve.fr/

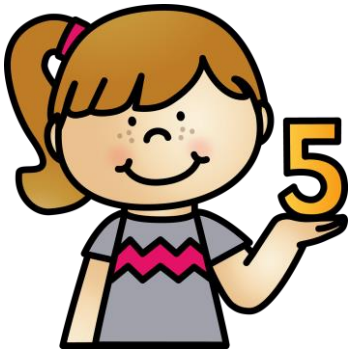

	centaines	dizaines	unités	dixièmes	centièmes	millièmes
	1	7	9	0	0	
			1		1	
−		4	~~7~~6	~~1~~0	5	
					5	

http://laclasseleve.fr/

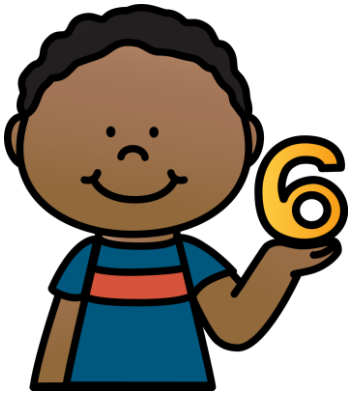

	centaines	dizaines	unités	dixièmes	centièmes	millièmes
	1	7	9	0	0	
				1	1	
−		4	~~7~~6	~~1~~0	5	
				9	5	

http://laclasseleve.fr/

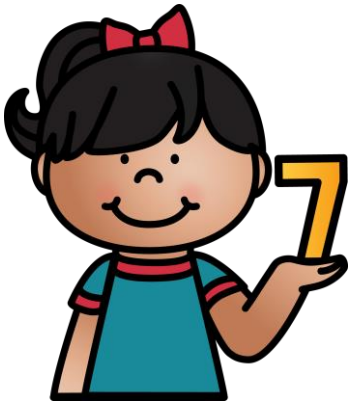

	centaines	dizaines	unités	dixièmes	centièmes	millièmes
	1	7	9	0	0	
				1	1	
−		4	~~7~~6	~~1~~0	5	
				9	5	

http://laclasseleve.fr/

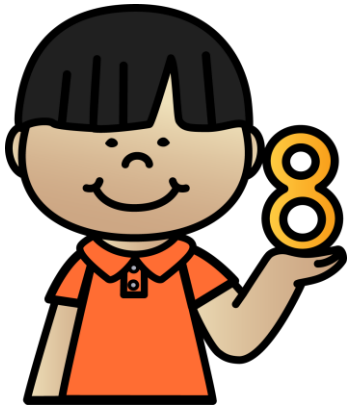

	centaines	dizaines	unités	dixièmes	centièmes	millièmes
	1	7	9	0	0	
			1	1		
−		4	~~7~~6	~~1~~0	5	
			2	9	5	

http://laclasseleve.fr/

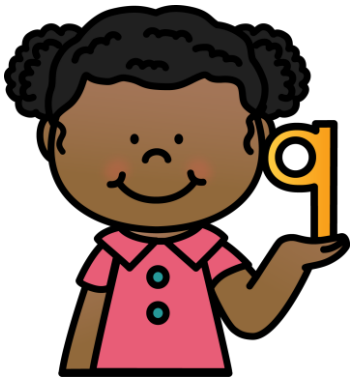

	centaines	dizaines	unités	dixièmes	centièmes	millièmes
	1	7	9	0	0	
			1	1		
−		4	~~7~~6	~~1~~0	5	
		3	2	9	5	

http://laclasseleve.fr/

TERMINÉ

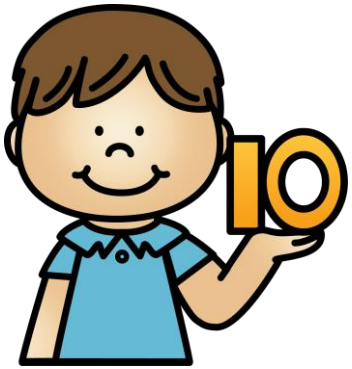

	centaines	dizaines	unités	dixièmes	centièmes	millièmes
	1	7	9	0	0	
			1	1	1	
−		4	7~~6~~	1~~0~~	5	
	1	3	2	9	5	

http://laclasseleve.fr/