CM1-GÉOM

Je fais le point

Nom _____ Prénom _____ Date ___/___/___

https://laclasseblue.fr/

Les polygones

Exercice n° 1

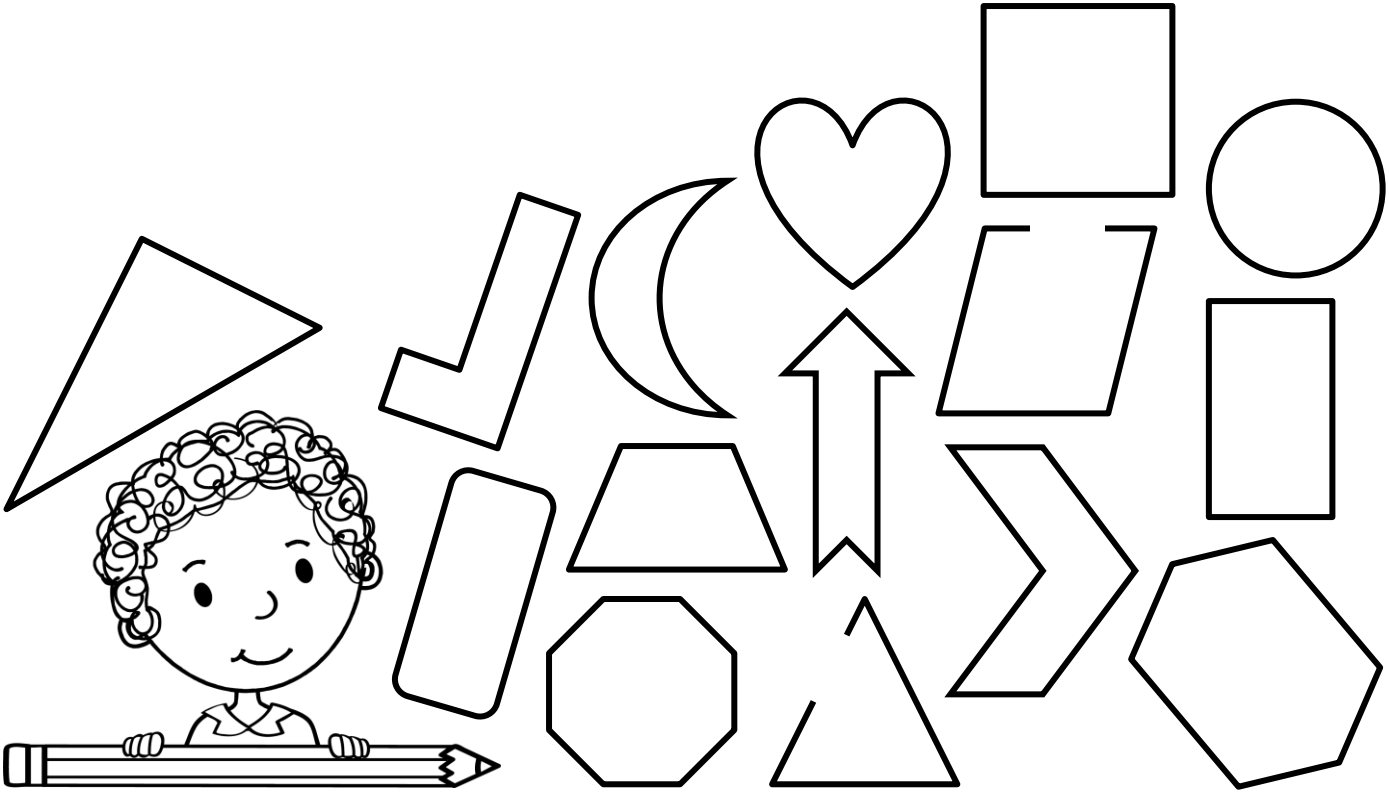

Colorie seulement les polygones.

Évaluation

Identifier des polygones.

/ 15

Exercice n° 2

Trace les polygones demandés.

un triangle
avec un angle droit

un quadrilatère
avec deux côtés égaux

un hexagone
avec un seul angle droit
et deux côtés de même longueur

un octogone
avec deux angles droits
et deux côtés de même longueur

Tracer des polygones répondant à des critères précis.

/ 12

Évaluation

Exercice n° 3

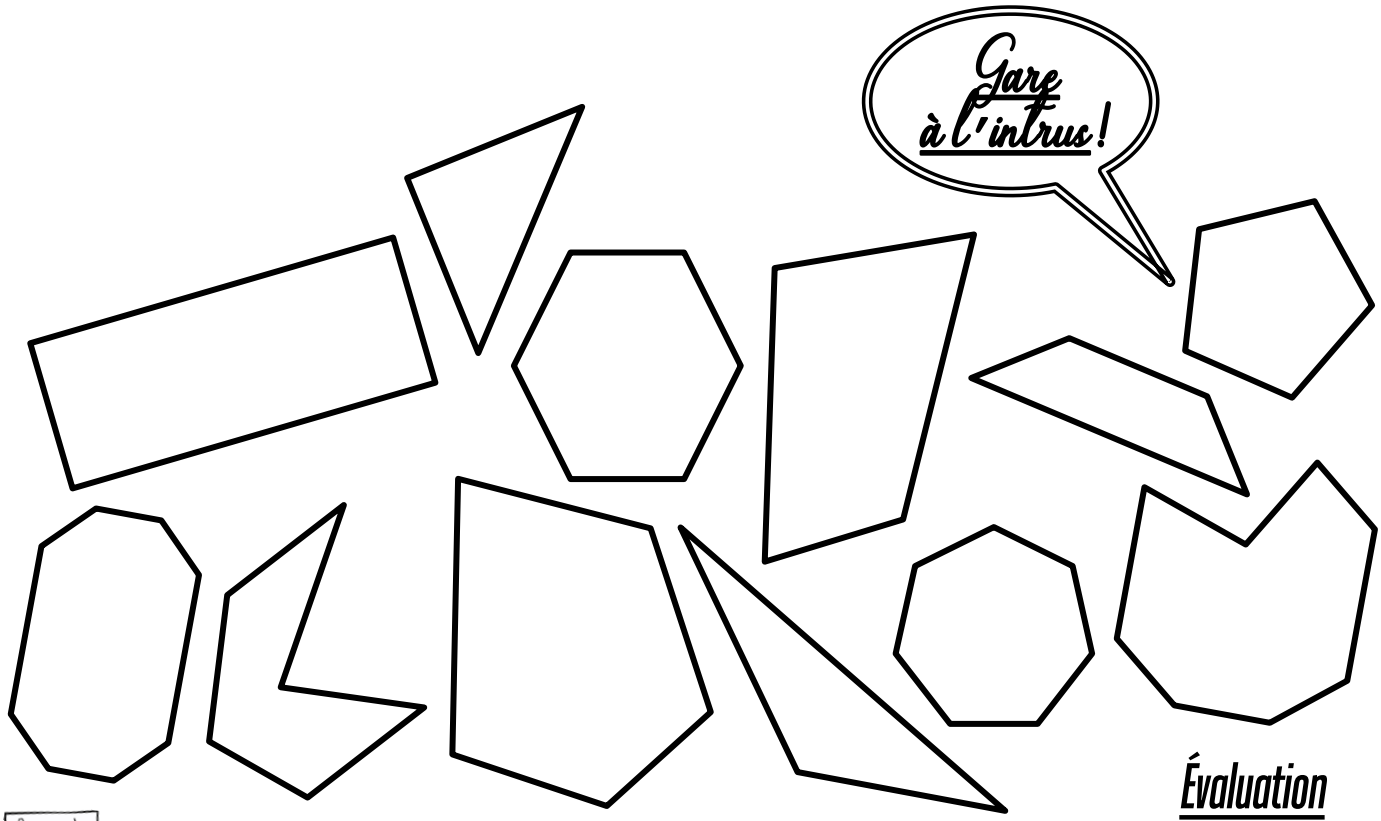

Colorie de la bonne couleur.

triangle	quadrilatère	pentagone	hexagone	octogone
BLEU	JAUNE	ROUGE	VERT	VIOLET

Évaluation

Distinguer les différentes familles de polygones.

/ 12